■入試準備問題【常識③】

問題文　右の葉や茎は左のどの花のものですか。黒い点と点を線で結びましょう。

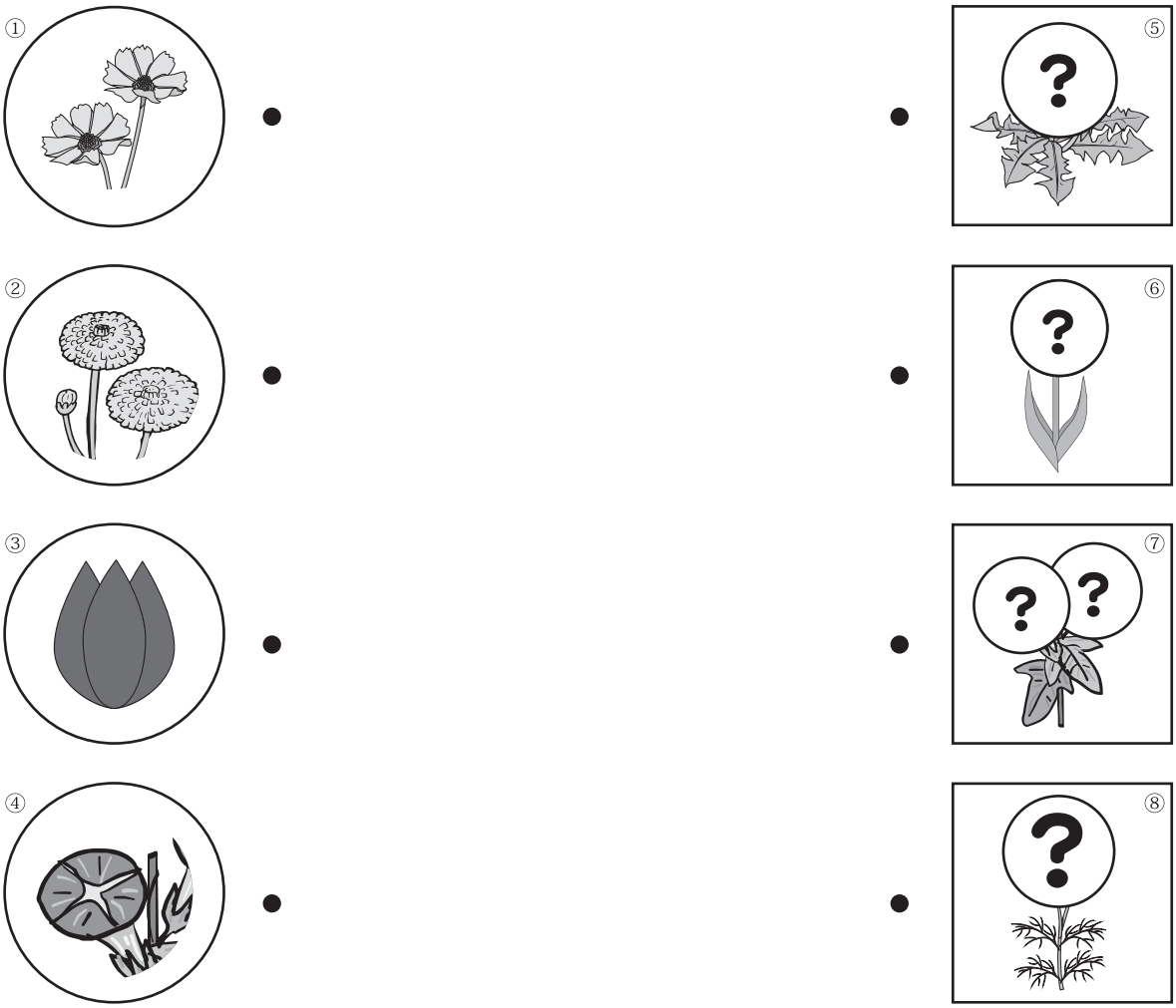

問題文　生き物とその生き物の足跡の組み合わせで正しいものをすべて選んで○をつけましょう。

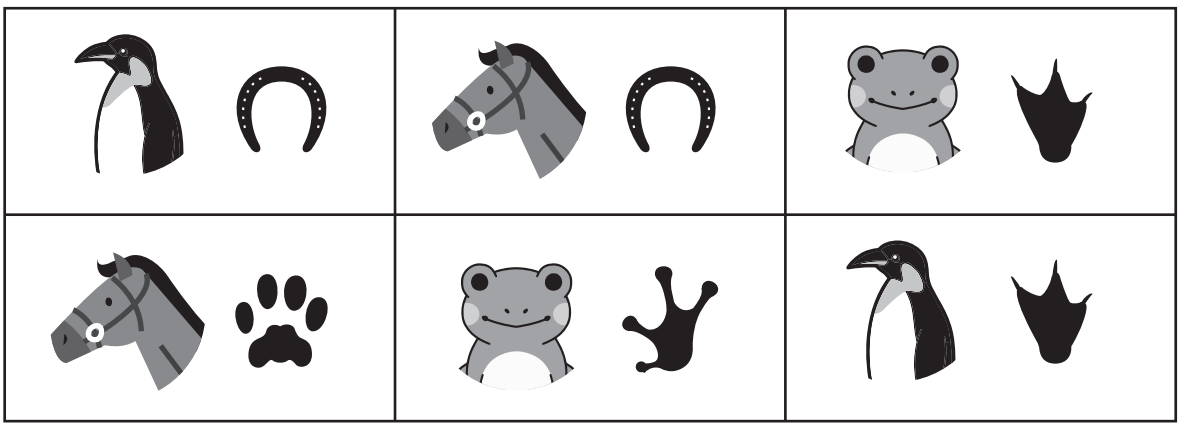

■答え
（上）①・⑧／②・⑤／③・⑥／④・⑦　（下）上段真ん中・下段真ん中・下段右に○