■入試準備問題【推理①】

問題文　空いている四角に入る形をかきましょう。

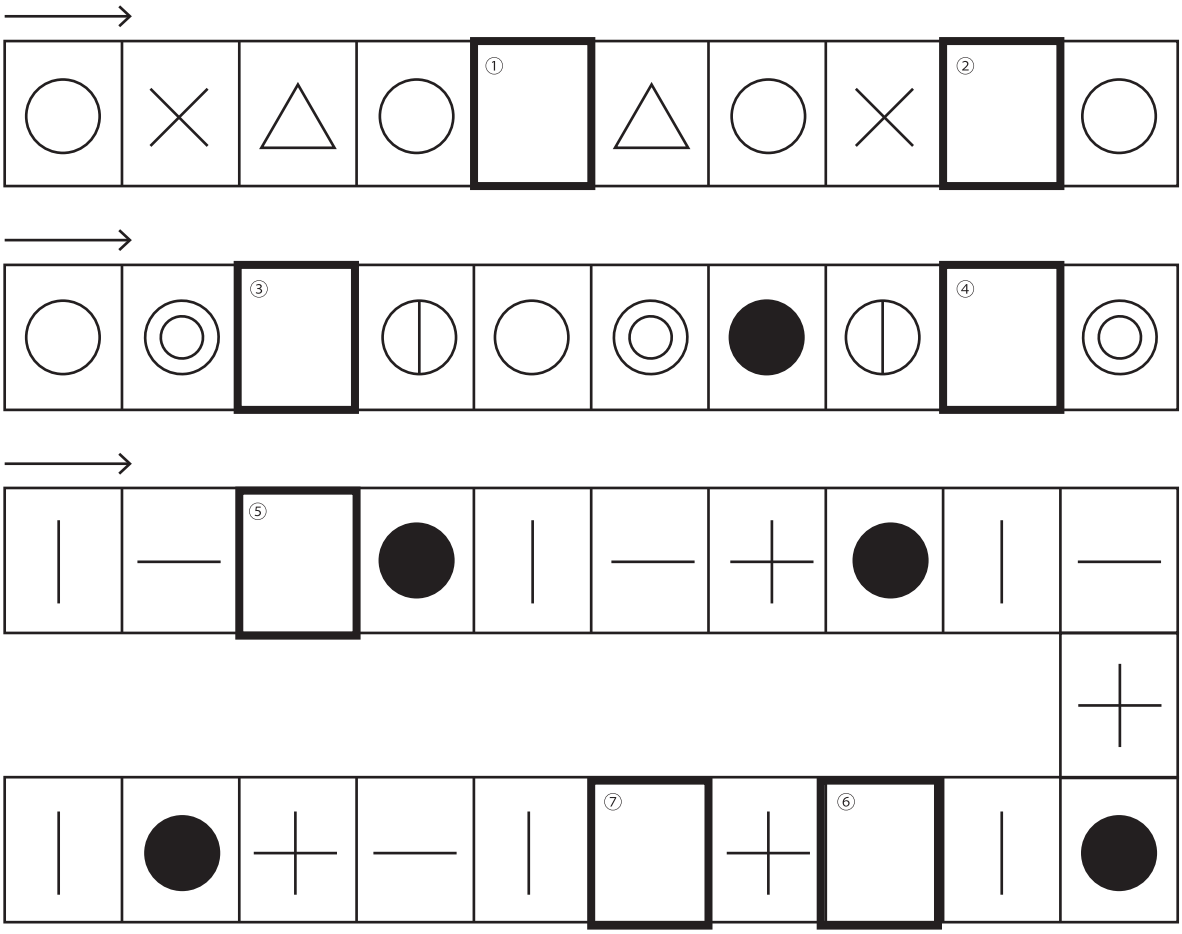

問題文　空いている四角に入る絵が正しく並んでいるものに○をつけましょう。

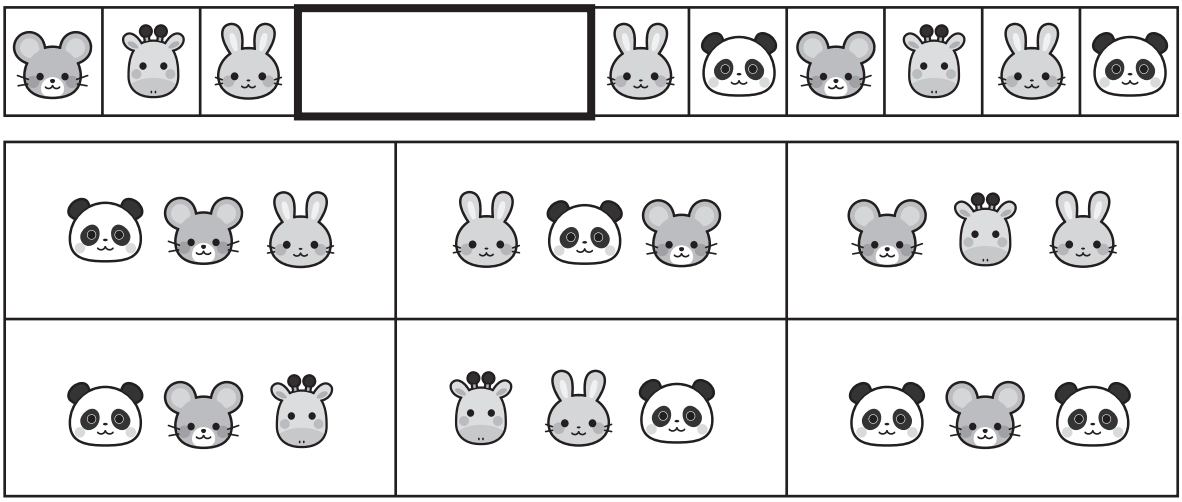

■答え
（上）　①×　②△　③●　④○　⑤＋　⑥－　⑦●　（下）下段左に○