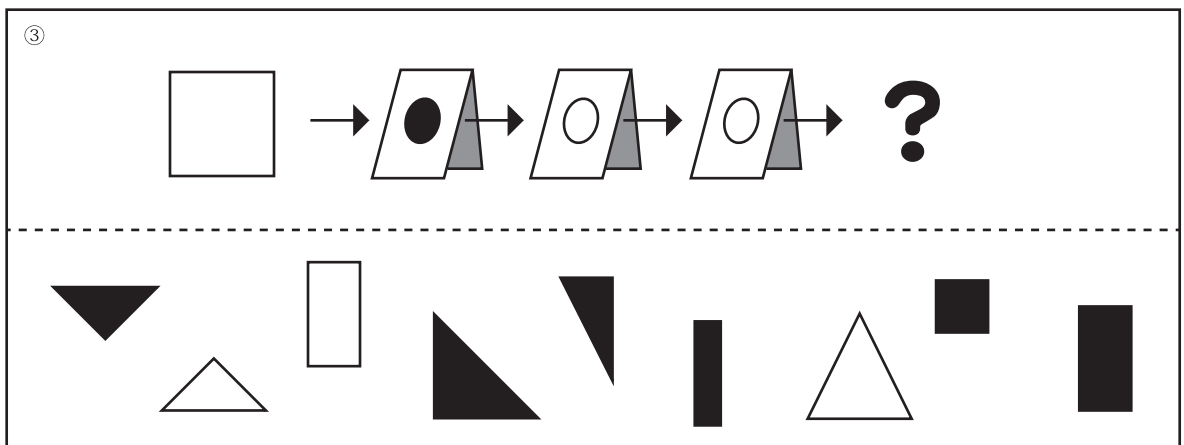
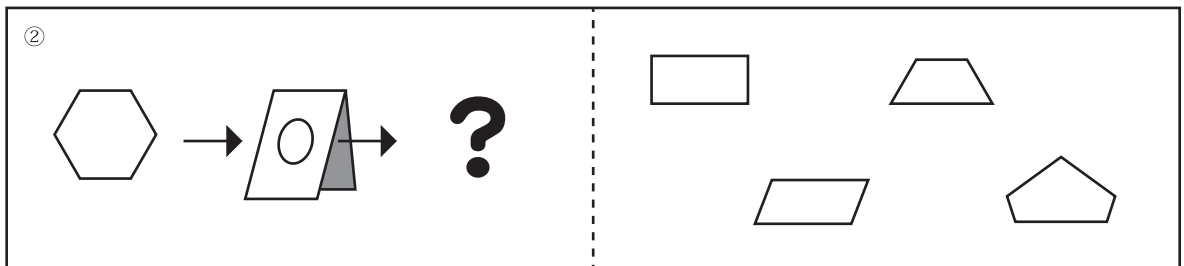

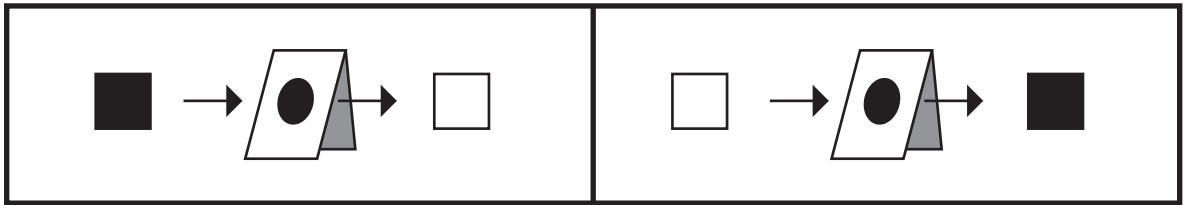


■入試準備問題【推理②】

問題文 ●マークのトンネルを通ると、白は黒に、黒は白に色が変わります。○マークのトンネルを通ると、色は変わらず、形が半分になります。この約束のとき、「?」はどんな形になりますか。その形に○をつけましょう。
③は答えが1つではありませんので、すべて選んで○をつけましょう。



■答え

①真ん中 ②上段右 ③右から2番目・右から4番目・右から5番目・1番左